海淀区九年级第二学期期中练习

化 学

2023.04

学校_____ 姓名_____ 准考证号_____

考生须知	1. 本试卷共 8 页，共两部分，39 道题，满分 70 分。考试时间 70 分钟。 2. 在试卷和答题卡上准确填写学校名称、姓名和准考证号。 3. 试题答案一律填涂或书写在答题卡上，在试卷上作答无效。 4. 在答题卡上，选择题用 2B 铅笔作答，其他试题用黑色字迹签字笔作答。 5. 考试结束，请将本试卷、答题卡和草稿纸一并交回。

可能用到的相对原子质量： H 1　C 12　N 14　O 16　S 32　Fe 56　Cu 64

第一部分

本部分共 25 题，每题 1 分，共 25 分。在每题列出的四个选项中，选出最符合题目要求的一项。

1. 空气成分中，供给动植物呼吸的是

A. 氮气　B. 氧气　C. 二氧化碳　D. 稀有气体

2. 下列是生活中常见物质的 pH 范围，其中呈碱性的是

A. 食醋（2.8～3.8）　B. 酱油（4.0～5.0）
C. 鲜牛奶（6.3～6.6）　D. 鸡蛋清（7.6～8.0）

3. 炉具清洁剂中含氢氧化钠，氢氧化钠的俗称是

A. 小苏打　B. 纯碱　C. 烧碱　D. 生石灰

4. 化学肥料对粮食增产起着重要作用。下列物质能用作磷肥的是

A. $Ca(H_2PO_4)_2$　B. $CO(NH_2)_2$　C. K_2CO_3　D. KNO_3

5. 6000 L O_2 加压后装入 40 L 的钢瓶中，此过程中发生变化的是

A. 分子大小　B. 分子间隔　C. 分子数目　D. 分子质量

6. 地壳中含量最多的金属元素是

A. 氧　B. 硅　C. 铝　D. 铁

7. 下列物质中含有氧分子的是

A. H_2O_2　B. CO_2　C. O_2　D. $Ca(OH)_2$

8. 下列物质的用途中，主要利用其物理性质的是

A. 乙醇用作燃料　B. 干冰用作制冷剂
C. 熟石灰用于改良酸性土壤　D. 氮气用作食品保护气

9. 我们要养成垃圾分类的好习惯。废弃矿泉水瓶应投入的垃圾桶是

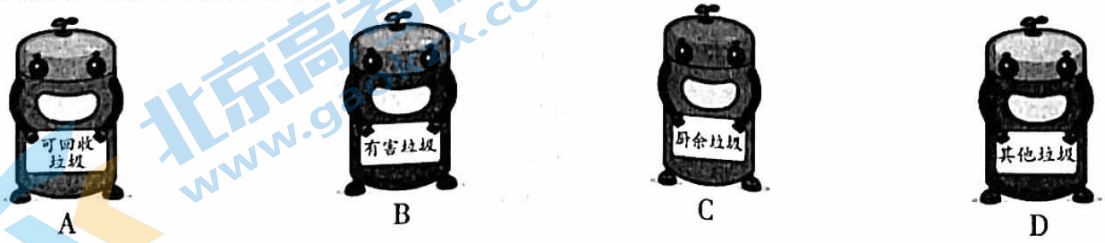

A　B　C　D

关注北京高考在线官方微信：北京高考资讯(微信号:bjgkzx)， 获取更多试题资料及排名分析信息。

铁与人们的生活息息相关。请回答 10～14 题。

10.

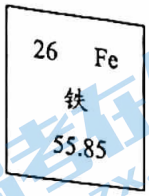

铁元素在元素周期表中的信息如右图。下列有关铁元素的说法不正确的是

A. 属于金属元素　　B. 原子核内质子数为 26

C. 原子中核外电子数为 26　　D. 相对原子质量为 55.85 g

11. 下列含铁物质中，不属于氧化物的是

A. FeO　　B. Fe_2O_3　　C. Fe_3O_4　　D. $Fe(OH)_3$

12. 人体缺铁会引起贫血，这里的“铁”指的是

A. 铁元素　　B. 铁原子　　C. 铁单质　　D. 铁离子

13. 铁锅可用于加热食物，主要利用的铁的性质是

A. 呈银白色　　B. 导热性　　C. 导电性　　D. 延展性

14. 下列措施不能有效保护铁制品的是

A. 铁铲存放在潮湿环境中　　B. 铁锅使用后及时擦干

C. 给铁制栏杆表面刷漆　　D. 给自行车链条涂油

15. 下列化学方程式书写不正确的是

A. $CaO + H_2O = Ca(OH)_2$

B. $H_2O_2 \xlongequal{MnO_2} H_2O + O_2\uparrow$

C. $2Al + 3CuSO_4 = Al_2(SO_4)_3 + 3Cu$

D. $Na_2CO_3 + Ca(OH)_2 = CaCO_3\downarrow + 2NaOH$

16. 金属钠与水可发生反应 $2Na + 2H_2O = 2NaOH + X$，物质 X 为

A. O_2　　B. H_2　　C. H_2O_2　　D. Na_2O

17. 下列操作不符合实验安全要求的是

A. 稀释浓硫酸时，将水倒入浓硫酸中

B. 洒出的酒精在桌面上燃烧，用湿布盖灭

C. 点燃氢气前，要检验其纯度

D. 闻气体时，用手轻轻地在瓶口扇闻

18.

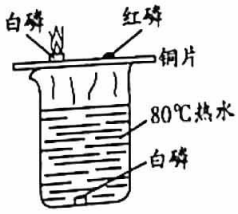

用右图所示实验探究燃烧的条件（已知白磷着火点为 40℃）。下列说法正确的是

A. 铜片上红磷不燃烧，说明红磷不是可燃物

B. 铜片上白磷燃烧，可得结论：燃烧需要温度达到可燃物着火点

C. 热水中白磷不燃烧是因为没有接触到氧气

D. 实验中热水只起到隔绝氧气的作用

溶液在生产、生活、科研中应用广泛。请回答 19～22 题。

19. 下列不属于溶液的是

A. 矿泉水　　B. 医用酒精　　C. 蔗糖水　　D. 泥浆

关注北京高考在线官方微信：北京高考资讯(微信号:bjgkzx)， 获取更多试题资料及排名分析信息。

20.

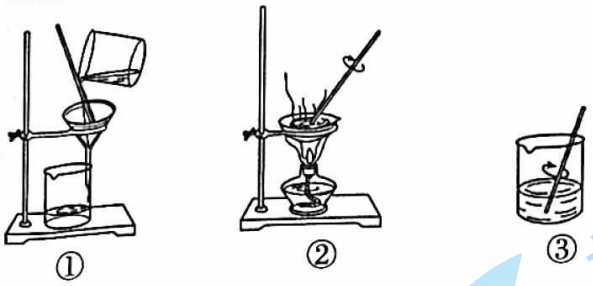

下图是去除粗盐中难溶性杂质实验的三步操作。

下列操作顺序正确的是

A. ①②③　　B. ③②①　　C. ③①②　　D. ②③①

21. 除去粗盐中的 $CaCl_2$ 杂质：将粗盐溶于足量水，向所得溶液中加入适量 Na_2CO_3 溶液，发生反应 $CaCl_2 + Na_2CO_3 = CaCO_3\downarrow + 2NaCl$。下列说法不正确的是

A. 上述反应属于复分解反应

B. 反应中，可溶的 $CaCl_2$ 转化成了难溶的 $CaCO_3$

C. 可用过滤的方法将 $CaCO_3$ 分离除去

D. 反应后分离出 $CaCO_3$ 即可得纯净物 NaCl

22.

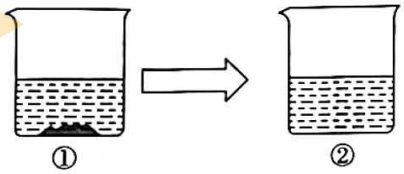

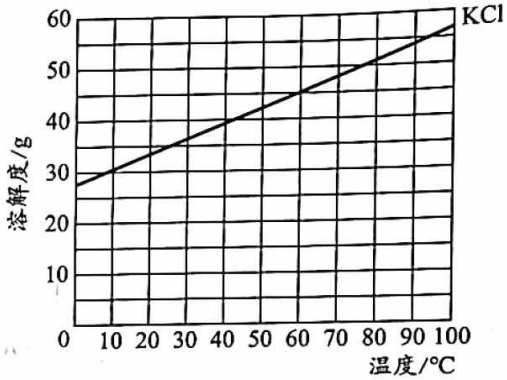

20 ℃时，向 100 g 水中加入 40 g KCl，充分搅拌后得到①，升温至 70 ℃得到②。

下列说法正确的是

A. KCl 的溶解度随温度升高而减小

B. 溶质质量分数：① < ②

C. ①的溶液中溶质与溶剂的质量比为 2∶5

D. ②中是 KCl 的饱和溶液

23. 实验小组为验证水的组成元素，进行如下实验。

实验 1	实验 2
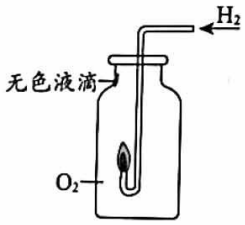 进一步实验证明无色液滴为水	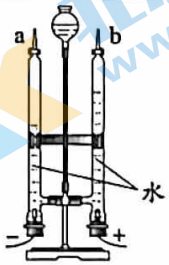 进一步实验证明 a、b 中气体分别为 H_2、O_2

下列说法不正确的是

A. 实验 1 中氢气燃烧属于化合反应

B. 实验 2 中证明 b 中气体为 O_2 的现象是能使带火星的木条复燃

C. 实验 1 不能验证水的组成，实验 2 能验证水的组成

D. 实验中利用了化学反应前后元素种类不变推测物质的组成

关注北京高考在线官方微信：北京高考资讯(微信号:bjgkzx)， 获取更多试题资料及排名分析信息。

24.

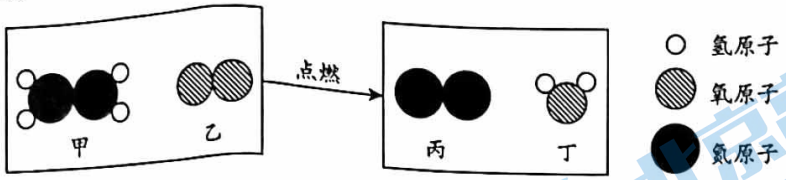

肼（N_2H_4）又称联氨，是火箭推进器的常用燃料之一，下图为肼燃烧反应前后分子种类变化的微观示意图。

下列说法正确的是

A. 甲中氮、氢元素质量比为 1∶2

B. 乙的相对分子质量为 16

C. 生成的丙与丁的分子个数比为 1∶1

D. 该反应涉及两种单质和两种化合物

25.

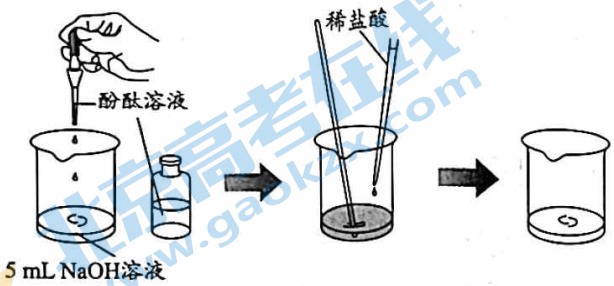

图 1

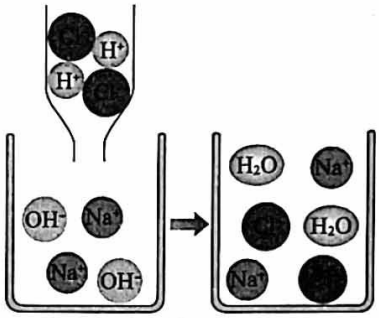

图 2

用图 1 所示实验探究 NaOH 与 HCl 的反应，该反应的微观示意图如图 2 所示。

下列说法不正确的是

A. 滴加酚酞后溶液变红，说明 NaOH 溶液呈碱性

B. 滴加稀盐酸后溶液红色褪去，说明 NaOH 被消耗

C. 由图 2 可知，H^+ 与 OH^- 结合生成 H_2O 分子

D. 由图 2 可知，Na^+ 与 Cl^- 结合生成 NaCl 分子

第二部分

本部分共 14 题，共 45 分。

【生活现象解释】

26.

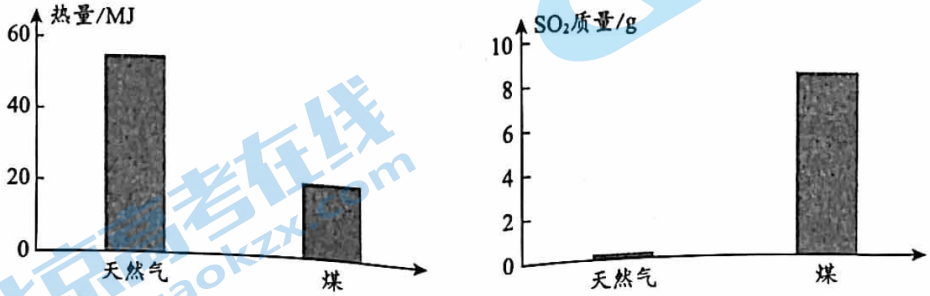

（3 分）北京家用燃料经历了“煤改气”的过程，充分燃烧 1 kg 煤或天然气释放的热量和产生 SO_2 的质量如下图所示。

（1）煤、石油、天然气都属于_____（填“可再生”或“不可再生”）能源。

（2）天然气的主要成分是甲烷，甲烷充分燃烧的化学方程式为_____。

（3）由图可知，与煤相比，天然气作为燃料的优点是_____（写出一点即可）。

关注北京高考在线官方微信：北京高考资讯(微信号:bjgkzx)， 获取更多试题资料及排名分析信息。

劳动增强了同学们的实践能力和社会责任感。请回答 27 ~ 29 题。

27.

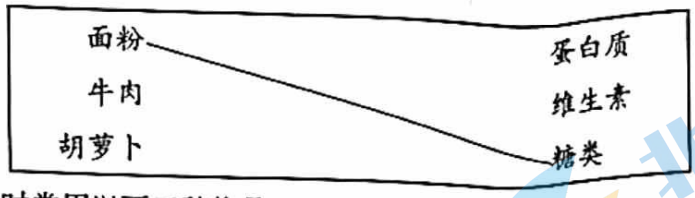

（1 分）包饺子是常见的家庭活动。晶晶家用面粉、牛肉、胡萝卜等包饺子，请补齐食材与其富含营养素的连线。

28.

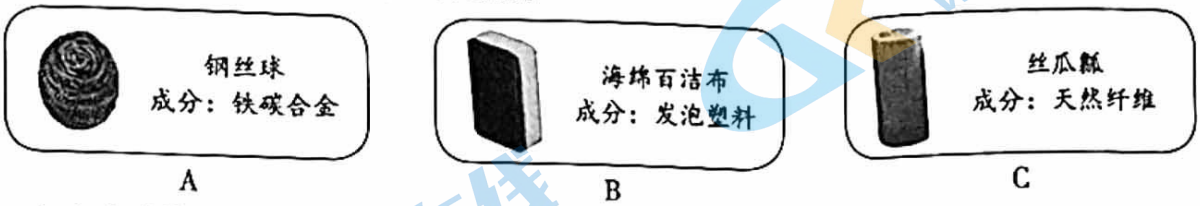

（2 分）厨房清洁时常用以下三种物品。

A　　B　　C

（1）上述物品的成分中，属于有机合成材料的是_____（填序号）。

（2）用钢丝球擦洗铜火锅时，会在锅的表面留下划痕，说明钢的硬度比铜_____（填“大”或“小”）。

29.（3 分）某果蔬洗涤盐的说明如右图所示。

【配料】精制盐、pH 调节剂、活氧助剂
【使用方法】倒出约 10 g 果蔬洗涤盐至 1 L 清水中搅拌均匀，放入待清洗的果蔬，适时浸泡后翻动洗涤再用清水冲洗即可。

（1）果蔬洗涤盐属于_____（填“纯净物”或“混合物”）。

（2）洗涤盐加入清水中需搅拌，目的是_____。

（3）活氧助剂通常为过碳酸钠（Na_2CO_4），过碳酸钠加入水中后会分解为碳酸钠和氧气。该反应的化学方程式为_____。

【科普阅读理解】

30.（6 分）阅读下面的科普短文。

清除 CO_2 是载人航天器环境控制和生命保障的重要问题，目前主要包括 LiOH 清除、固态胺吸附和分子筛吸附等方式。

LiOH 清除利用了 LiOH 与 CO_2 的化学反应，由于 LiOH 不可再生，该技术目前多用于短期载人航天任务。

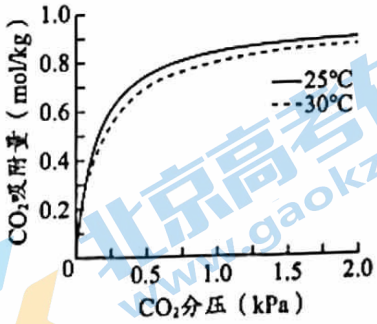

图 1

固态胺能吸附 CO_2 和水蒸气，且可在真空条件下再生，因此可用于中长期载人航天任务。研究发现，CO_2 分压和温度对 CO_2 吸附量有影响，如图 1 所示。

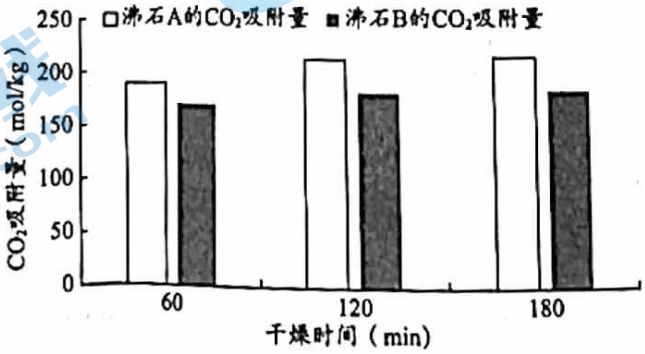

图 2

分子筛中的吸附剂是沸石。沸石的吸附能力强，且能在高温条件下再生，因此多应用在多人、长期航天任务中。水会影响沸石的吸附性能，通常需对沸石进行干燥处理。相同温度下，干燥时间对不同种类沸石 CO_2 吸附量的影响如图 2 所示。

关注北京高考在线官方微信：北京高考资讯(微信号:bjgkzx)， 获取更多试题资料及排名分析信息。

科学家们会依据任务持续时间、成员人数及对应的消耗品、设备质量等因素，选择适合的 CO_2 清除技术，以保障宇航员的生命安全。

（原文作者杨乐，有删改）

依据文章内容回答下列问题。

（1）目前航天器中的 CO_2 清除技术有_____（写出一种即可）。

（2）已知 LiOH 具有与 NaOH 类似的性质，LiOH 与 CO_2 反应生成 Li_2CO_3 的化学方程式为_____。

（3）由图 1 可得到，CO_2 分压对 CO_2 吸附量的影响的结论：温度相同时，CO_2 分压在 0～2.0 kPa 范围内，_____。

（4）判断下列说法是否正确（填“对”或“错”）。

①由于 LiOH 不可再生，因此不能用于载人航天任务。_____

②图 2 中，温度和干燥时间相同时，沸石 A 比沸石 B 的 CO_2 吸附量大。_____

③分子筛对 CO_2 的吸附能力强，且可循环利用，多用于长期航天任务。_____

〖生产实际分析〗

31.

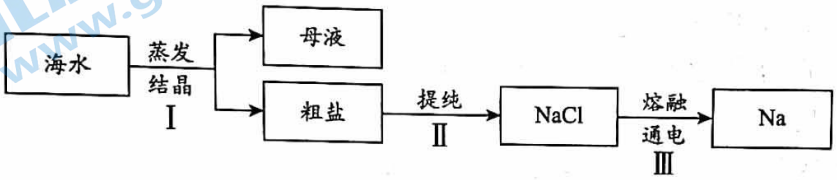

（3 分）海水是宝贵的自然资源，从海水中提取 NaCl 并制备金属 Na 的主要流程如下图。

（1）Ⅰ中，水蒸发属于_____（填“物理”或“化学”）变化。

（2）Ⅰ中，析出晶体后所得的母液是 NaCl 的_____（填“饱和”或“不饱和”）溶液。

（3）Ⅲ中，除了 Na 还有其他产物，从元素守恒的角度解释其原因是_____。

32.

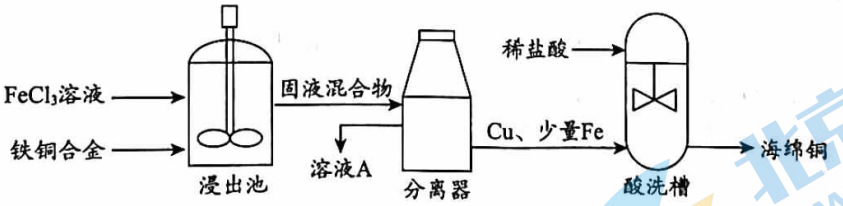

（3 分）氯化铁浸出废金属（铁铜合金）回收海绵铜的部分工艺流程如下图。

（1）浸出池中发生的主要反应为 $Fe + 2FeCl_3 = 3FeCl_2$，其中铁元素的化合价有_____种。

（2）分离器中采用的物质分离方法是_____。

（3）酸洗槽中发生反应的化学方程式为_____。

〖基本实验及其原理分析〗

33.

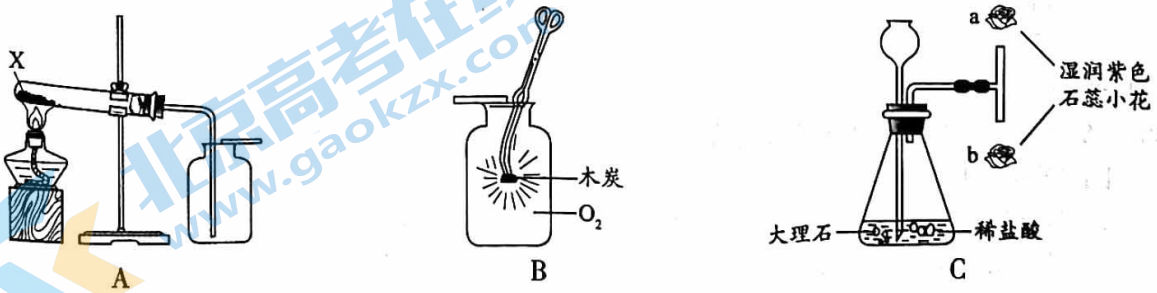

（4 分）用下列装置进行 O_2 和 CO_2 的实验。

关注北京高考在线官方微信：北京高考资讯(微信号:bjgkzx)， 获取更多试题资料及排名分析信息。

（1）A 用于制备 O_2，药品 X 为_____（写化学式）。

（2）B 中木炭燃烧的现象为_____。

（3）C 中生成 CO_2 的反应的化学方程式为_____；湿润紫色石蕊小花先变红的是_____（填“a”或“b”）。

34.

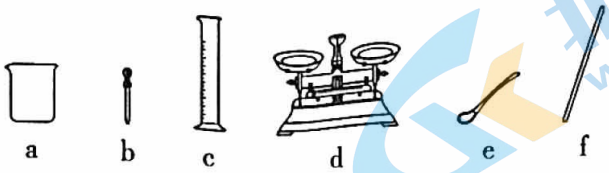

（2 分）用下图仪器配制 100 g 溶质质量分数为 5% 的葡萄糖溶液。

（1）溶解时需要用到的仪器为_____（填序号）。

（2）

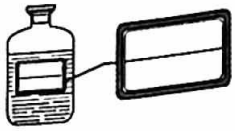

将配好的溶液分装到试剂瓶中，填写右图的试剂瓶标签。

35.

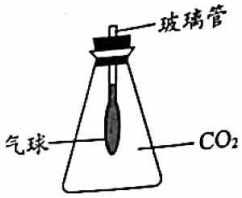

（3 分）用下图装置探究 CO_2 与 NaOH 的反应。

（1）打开瓶塞，加入 NaOH 溶液，塞上瓶塞振荡，可观察到气球的体积_____（填“变大”或“变小”）。该现象不能证明 CO_2 与 NaOH 发生了反应，原因是_____。

（2）向（1）所得溶液中加入稀硫酸，产生大量气泡，此时发生反应的化学方程式为_____。证明（1）中 CO_2 与 NaOH 发生了反应。

36.

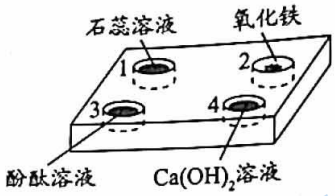

（3 分）如右图所示，在孔穴 1～4 中，分别滴加稀盐酸。

（1）溶液颜色有变化的是_____（填序号）。

（2）孔穴 2 中发生反应的化学方程式为_____。

（3）向孔穴 4 反应后的溶液中滴加酚酞溶液，若观察到溶液变为红色，则溶液中的溶质有_____（填序号）。

A．$CaCl_2$　　B．$Ca(OH)_2$　　C．HCl

37.

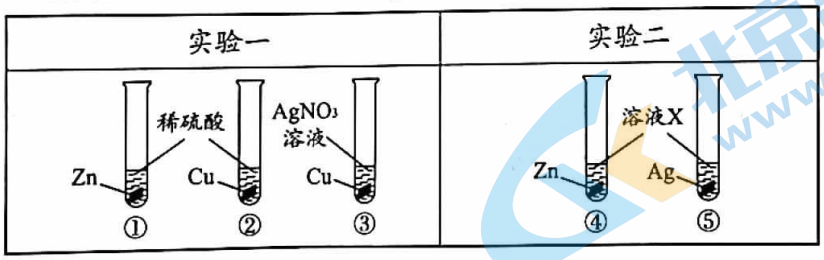

（3 分）下图两组实验均可验证 Zn、Cu、Ag 的金属活动性顺序。

（1）①②能验证 Zn 的金属活动性比 Cu 的强，依据的现象是_____。

（2）③中发生反应的化学方程式是_____。

（3）实验二中，盐溶液 X 为_____。

〖科学探究〗

38.（6 分）实验小组研究几种常用胃药的抗酸效果。

【查阅资料】

i. 溶液的 pH 越大，酸性越弱。人体胃液的主要成分为盐酸，正常 pH 范围为 0.9～1.5。

ii. 三种胃药的有效成分如下。胃药使用不当，可能导致胃胀气等症状。

关注北京高考在线官方微信：北京高考资讯(微信号:bjgkzx)，　获取更多试题资料及排名分析信息。

胃药 a	胃药 b	胃药 c
碳酸氢钠 $NaHCO_3$	铝碳酸镁 $Al_2Mg_6(OH)_{16}CO_3 \cdot 4H_2O$	氢氧化铝 $Al(OH)_3$

【进行实验】

实验一：验证胃药是否能抗酸

各取 25 mL pH=1.20 的稀盐酸放入三个小烧杯中，分别加入有效成分质量相同的三种胃药，搅拌 120 s，观察实验现象并用 pH 传感器测定反应后溶液的 pH。

	现象	反应后溶液的 pH
胃药 a	产生大量气体	6.37
胃药 b	产生极少量气体	4.25
胃药 c	无气体	1.34

（1）胃药 a 和胃药 b 产生的气体均为 CO_2，实验室检验该气体的试剂是_____。

（2）胃药 c 中的氢氧化铝与盐酸发生中和反应，其化学方程式为_____。

（3）由实验一可知三种胃药都能抗酸，依据是_____。

实验二：探究影响胃药抗酸效果的因素

下表所示实验中，均取 25 mL pH=1.20 的稀盐酸，加入胃药，搅拌，用 pH 传感器测定一定反应时间后溶液的 pH（反应后 pH 越大，抗酸效果越好）。

实验编号	胃药种类	有效成分质量 /g	反应时间 /s	溶液的 pH
①	胃药 a	0.5	60	6.02
②	胃药 a	0.5	120	6.37
③	胃药 a	0.5	180	6.54
④	胃药 b	0.5	60	3.93
⑤	胃药 b	0.5	120	4.25
⑥	胃药 b	0.5	180	4.70
⑦	胃药 c	0.5	60	1.26
⑧	胃药 c	0.5	120	1.34
⑨	胃药 c	0.5	180	1.42

（4）探究反应时间对胃药抗酸效果的影响的实验组合是_____（填序号，任写一个组合）。

（5）由实验二可知，胃药种类对抗酸效果的影响的结论是_____。

【反思与评价】

（6）实际应用中，胃药 b 比胃药 a、c 使用得更多。结合上述实验，说明胃药 b 具有的优势是_____。

【实际应用定量计算】

39.（3 分）西汉《淮南万毕术》中记载了湿法炼铜的技术，其主要反应为

$$Fe + CuSO_4 = Cu + FeSO_4$$

实验小组用 100 g 质量分数为 20% 的 $CuSO_4$ 溶液模拟湿法炼铜，求用该溶液最多制得的 Cu 的质量（写出计算过程及结果）。

关注北京高考在线官方微信：北京高考资讯(微信号:bjgkzx)， 获取更多试题资料及排名分析信息。

海淀区九年级第二学期期中练习化学试卷

参考答案

2023.04

第一部分 选择题

（每小题只有 1 个选项符合题意，共 25 个小题，每小题 1 分，共 25 分）

题号	1	2	3	4	5	6	7	8	9	10
答案	B	D	C	A	B	C	C	B	A	D
题号	11	12	13	14	15	16	17	18	19	20
答案	D	A	B	A	B	B	A	C	D	C
题号	21	22	23	24	25					
答案	D	B	C	D	D					

第二部分 非选择题（共14题，共45分）

26.（3 分）

（1）不可再生　　（2）$CH_4 + 2O_2 \xlongequal{点燃} CO_2 + 2H_2O$

（3）等质量天然气、煤均充分燃烧，天然气产生的热量较高（或生成的 SO_2 质量较小）

27.（1 分）

牛肉 —— 蛋白质

牛肉 —— 维生素

胡萝卜 —— 维生素

28.（2 分）

（1）B　　（2）大

29.（3 分）

（1）混合物　　（2）增大接触面积，加速溶解

（3）$2Na_2CO_4 \xlongequal{} 2Na_2CO_3 + O_2\uparrow$

30.（6 分）

（1）LiOH 清除（或固态胺吸附或分子筛吸附）

（2）$2LiOH + CO_2 \xlongequal{} Li_2CO_3 + H_2O$

（3）CO_2 的吸附量随 CO_2 分压的增大而增大

（4）①错　　②对　　③对

31.（3 分）

（1）物理　　（2）饱和

（3）反应物 NaCl 中含氯元素，因此还应有含氯元素的生成物

关注北京高考在线官方微信：北京高考资讯(微信号:bjgkzx)，　获取更多试题资料及排名分析信息。

32.（3 分）

（1）3　　（2）过滤　　（3）$Fe + 2HCl = FeCl_2 + H_2\uparrow$

33.（4 分）

（1）$KMnO_4$

（2）剧烈燃烧，发出白光，产生大量热

（3）$CaCO_3 + 2HCl = CaCl_2 + CO_2\uparrow + H_2O$　　b

34.（2 分）

（1）af　　（2）

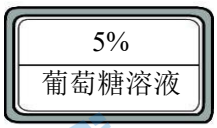

35.（3 分）

（1）变大　　CO_2 能溶于水并与水反应，也能使瓶内气压减小，使气球变大

（2）$Na_2CO_3 + H_2SO_4 = Na_2SO_4 + CO_2\uparrow + H_2O$

36.（3 分）

（1）1、2　　（2）$Fe_2O_3 + 6HCl = 2FeCl_3 + 3H_2O$　　（3）AB

37.（3 分）

（1）①中产生气泡，②中无明显变化

（2）$Cu + 2AgNO_3 = Cu(NO_3)_2 + 2Ag$

（3）$CuSO_4$ 溶液（或 $CuCl_2$ 溶液或 $Cu(NO_3)_2$ 溶液等，合理即可)

38.（6 分）

（1）澄清石灰水　　（2）$Al(OH)_3 + 3HCl = AlCl_3 + 3H_2O$

（3）反应后，三个烧杯中反应后 pH 均大于 1.20

（4）①②③（或④⑤⑥或⑦⑧⑨）

（5）在实验研究范围内，有效成分质量、反应时间均相同时，胃药 a、b、c 的抗酸效果依次减弱（或胃药 a 的抗酸效果最好或胃药 c 的抗酸效果最差）

（6）胃药 b 的抗酸效果较好，且使用过程中几乎不产生气泡，不易导致胃胀气

39.（3 分）

【解】$CuSO_4$ 的质量：　100 g×20% = 20 g

设：最多制得的 Cu 的质量为 x。

$$Fe + CuSO_4 = Cu + FeSO_4$$

64+32+4×16　　64

20 g　　x

$$\frac{160}{20g} = \frac{64}{x}$$

$$x = 8\ g$$

答：可得到 Cu 的质量为 8 g。

关注北京高考在线官方微信：北京高考资讯(微信号:bjgkzx)，　获取更多试题资料及排名分析信息。

关于我们

北京高考在线创办于 2014 年，隶属于北京太星网络科技有限公司，是北京地区极具影响力的中学升学服务平台。主营业务涵盖：北京新高考、高中生涯规划、志愿填报、强基计划、综合评价招生和学科竞赛等。

北京高考在线旗下拥有网站门户、微信公众平台等全媒体矩阵生态平台。平台活跃用户 40W+，网站年度流量数千万量级。用户群体立足于北京，辐射全国 31 省市。

北京高考在线平台一直秉承 ‘’ 精益求精、专业严谨 ‘’ 的建设理念，不断探索“K12 教育+互联网+大数据”的运营模式，尝试基于大数据理论为广大中学和家长提供新鲜的高考资讯、专业的高考政策解读、科学的升学规划等，为广大高校、中学和教科研单位提供“衔接和桥梁纽带”作用。

平台自创办以来，为众多重点大学发现和推荐优秀生源，和北京近百所中学达成合作关系，累计举办线上线下升学公益讲座数百场，帮助数十万考生顺利通过考入理想大学，在家长、考生、中学和社会各界具有广泛的口碑影响力

未来，北京高考在线平台将立足于北京新高考改革，基于对北京高考政策研究及北京高校资源优势，更好的服务全国高中家长和学生。

微信搜一搜
北京高考资讯